Halbe Stunde

Zeichne die Zeiger ein oder schreibe die Uhrzeit auf!

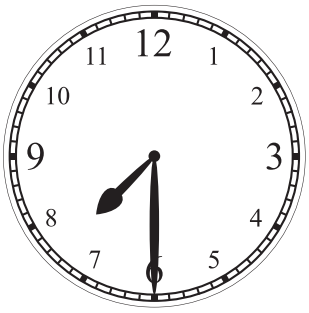

Es ist halb ___ .

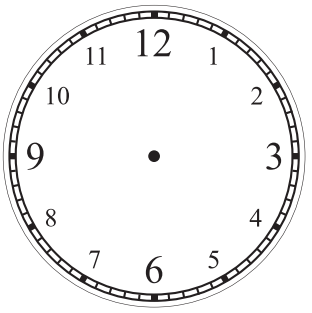

Es ist halb 12.

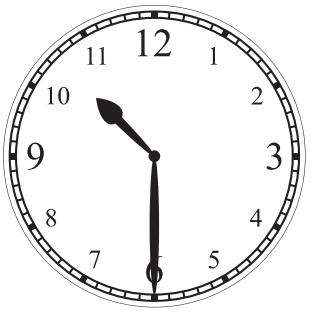

Es ist halb ___ .

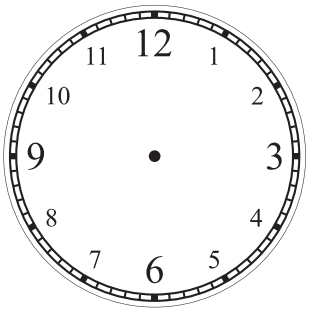

Es ist halb 4.

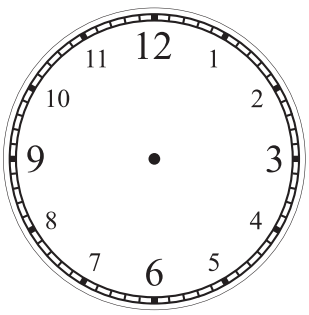

Es ist halb 11.

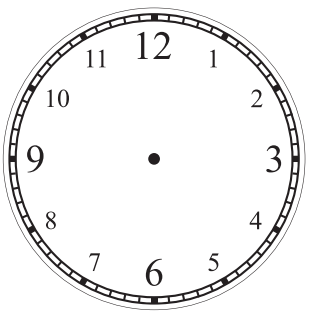

Es ist halb 3.

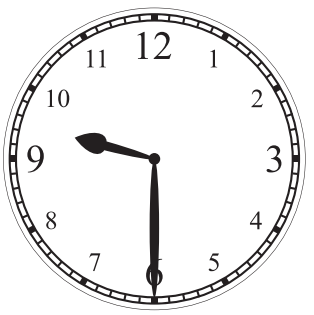

Es ist halb ___ .

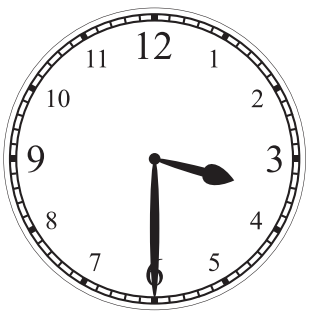

Es ist halb ___ .

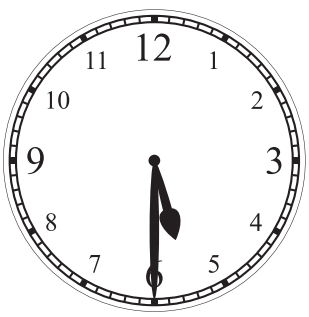

Es ist halb ___ .

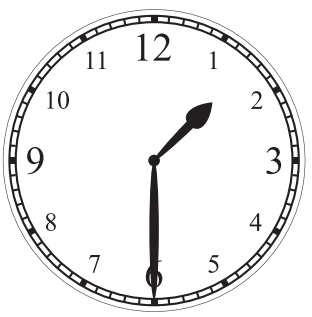

Es ist halb ___ .

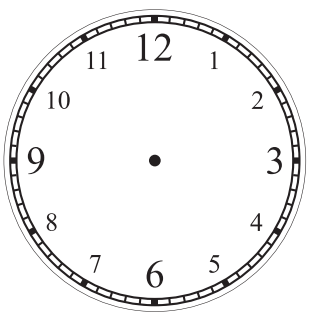

Es ist halb 5.

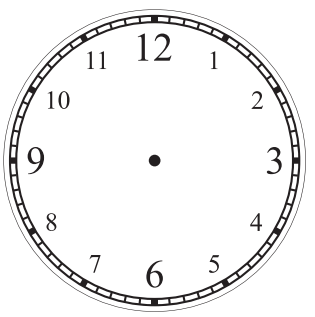

Es ist halb 7.

Jetzt wird es schwieriger! Zeichne diese Uhrzeiten ein!

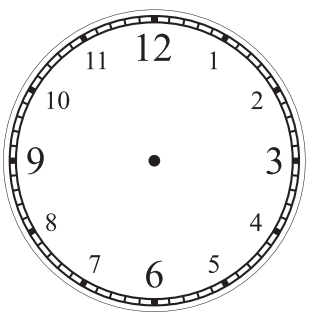

Es ist 18 Uhr 30.

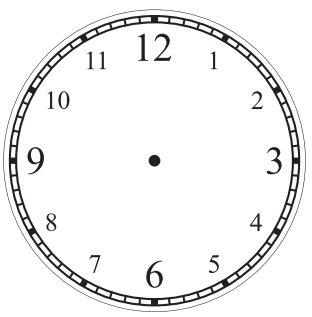

Es ist 13 Uhr 30.

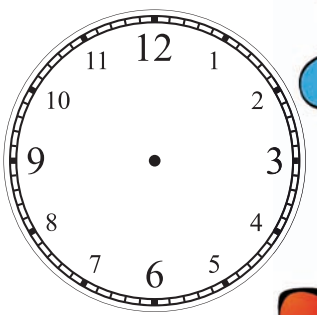

Es ist 5 Uhr 30.

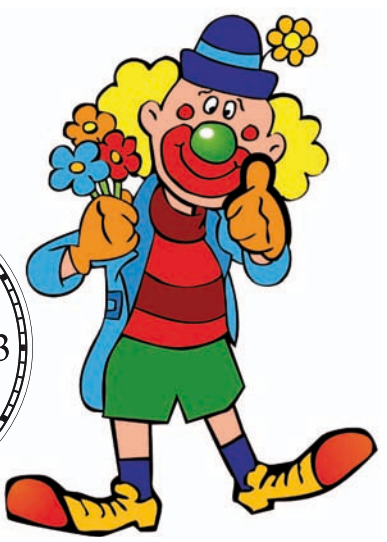